Lösungen zur Übung 3.1-1

Identifikation von Gitter und Basis

Illustration

- Finden Sie für die nachfolgenden *Kristalle* das *Gitter* und die *Basis* (Kleine Unterschiede in den Sternen nicht beachten!).
- Hier die Lösung:
  - Gezeigt ist immer nur *eine* der möglichen Kombinationen.

Kristall	=	Gitter + Basis
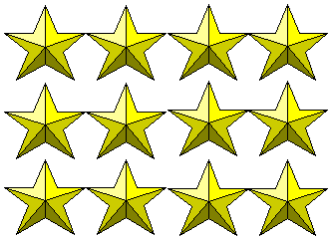	=	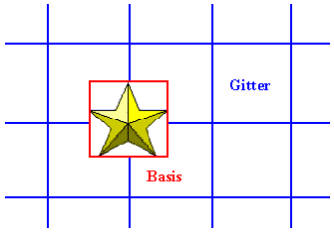
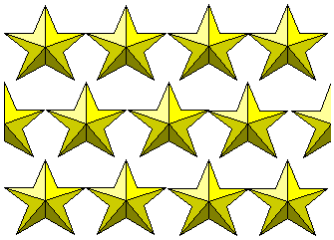	=	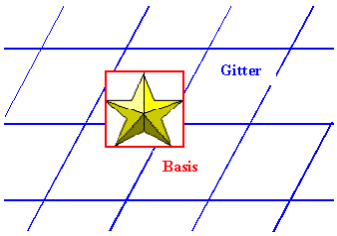
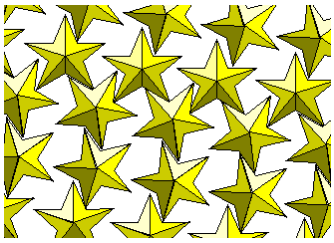	=	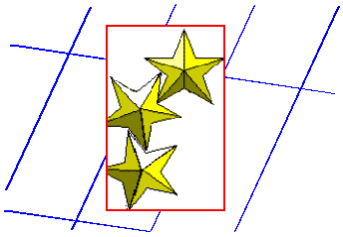
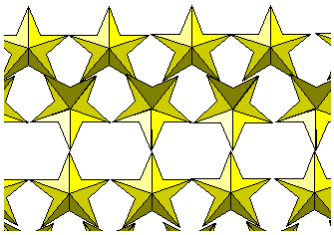	=	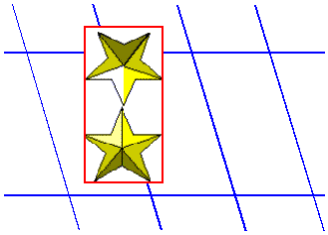
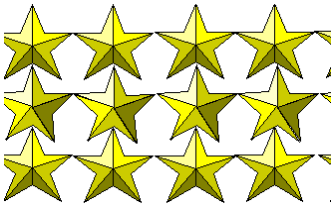	=	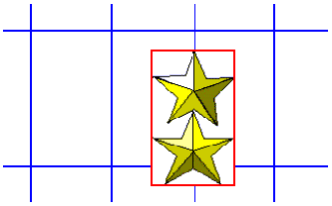